Πόσα μυρμήγκια εργάζονται και πόσοι τζίτζικες τεμπελιάζουν;

Ένωσε την κάθε ομαδούλα με τον σωστό αριθμό.

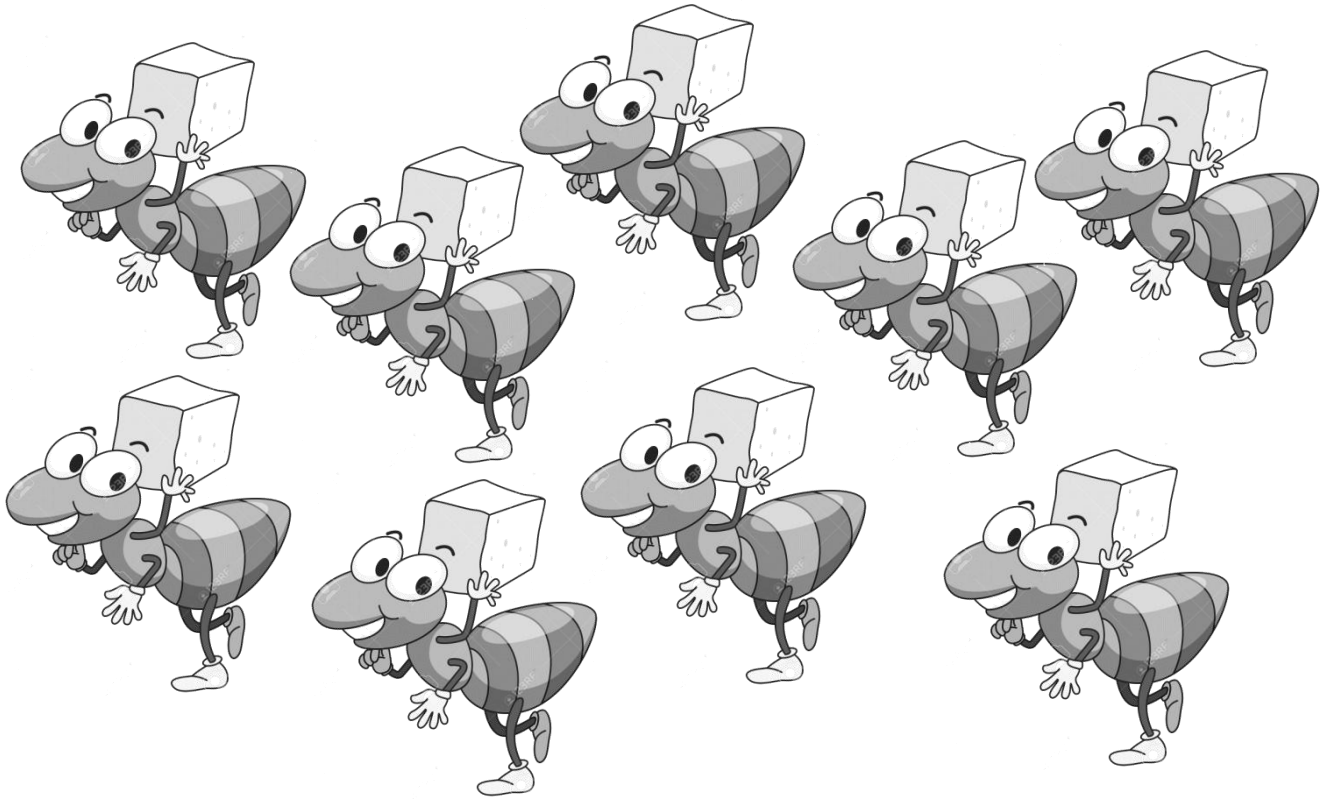

6

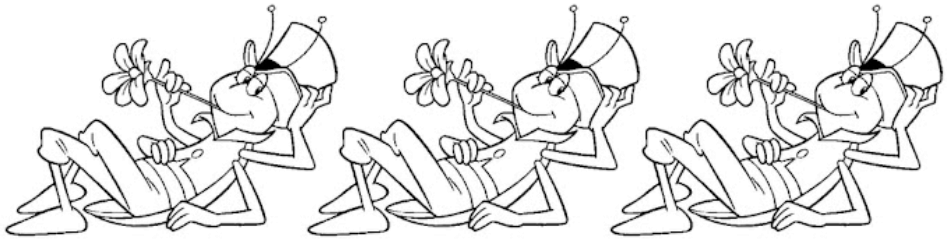

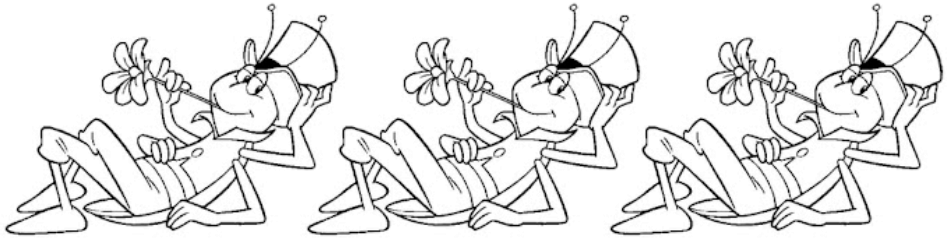

9

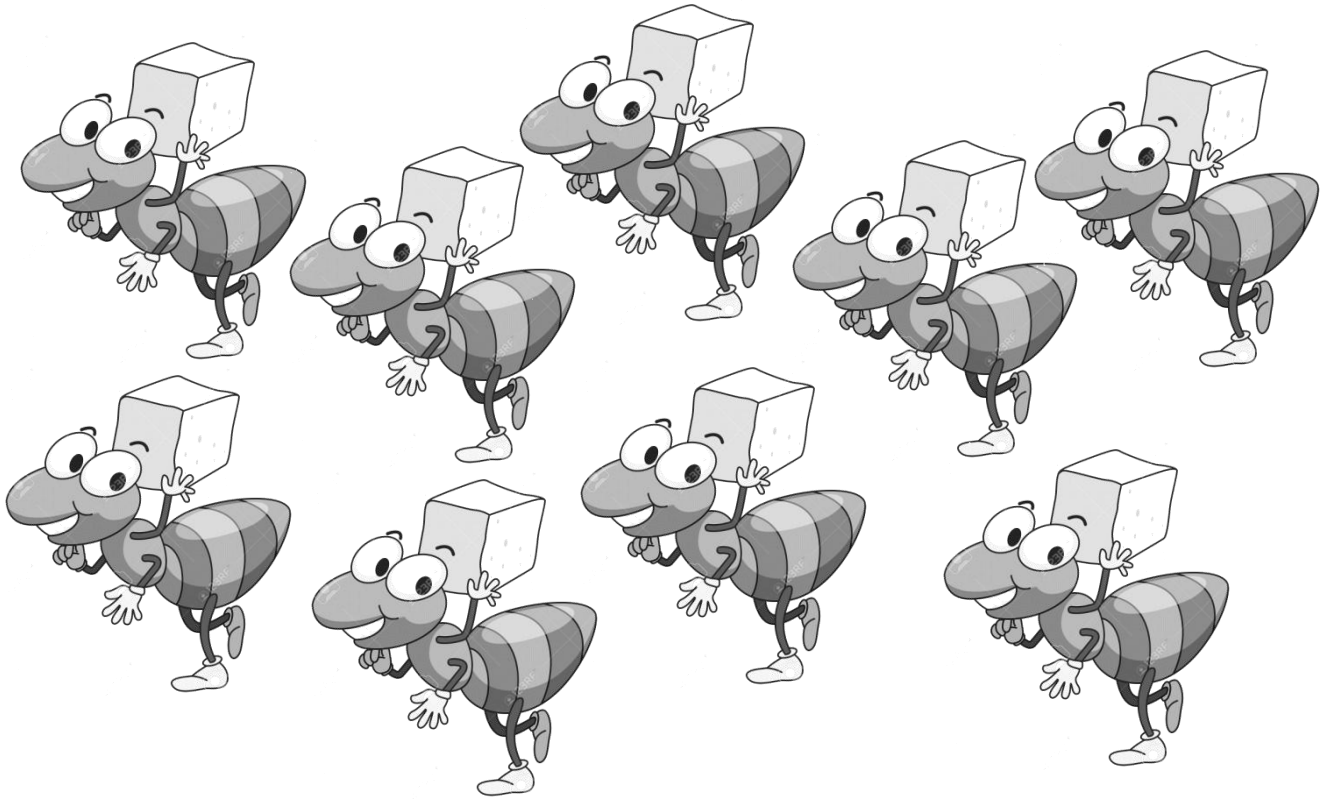

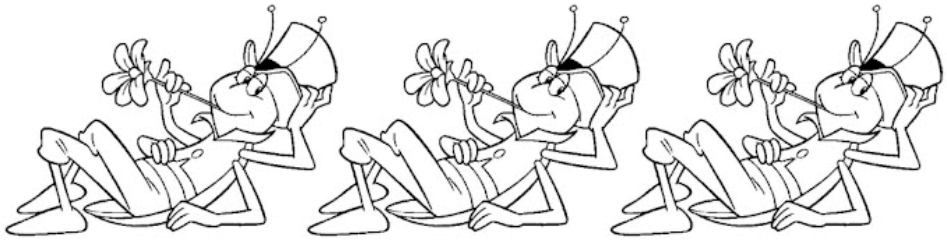

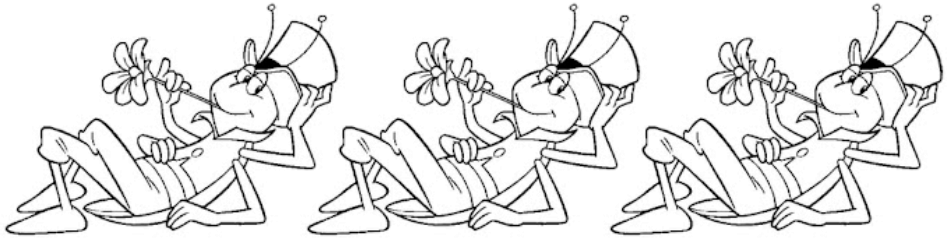

Πόσα μυρμήγκια εργάζονται και πόσοι τζίτζικες τεμπελιάζουν;

Γράψε τον σωστό αριθμό στο κουτάκι κάθε ομαδούλας.